تمارين درس الكتابات الكسرية -2-

3) حاصل القسمة ونصف المستقيم المدرّج:

3.1. وضع نقطة على نصف مستقيم مدرّج:

التمرين 1:

ضع الكسور التالية في مكانها المناسب على نصف المستقيم المدرّج:

$\frac{1}{2}$; $\frac{4}{2}$; $\frac{5}{2}$; $\frac{3}{2}$ 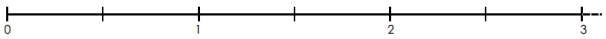	$\frac{2}{3}$; $\frac{4}{3}$; $\frac{6}{3}$; $\frac{8}{3}$ 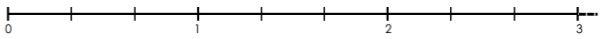
$\frac{1}{4}$; $\frac{3}{4}$; $\frac{7}{4}$; $\frac{10}{4}$ 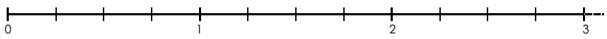	$\frac{3}{2}$; $\frac{5}{4}$; $\frac{14}{8}$; $\frac{25}{10}$ 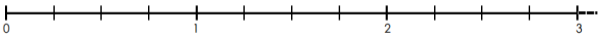

التمرين 2:

ضع الكسور التالية في مكانها المناسب على نصف المستقيم المدرّج:

$\frac{3}{10}$; $\frac{1}{2}$; $\frac{4}{5}$; $\frac{7}{5}$; $\frac{17}{10}$ 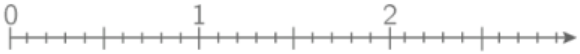	$\frac{1}{5}$; $\frac{3}{5}$; $\frac{11}{10}$; $\frac{6}{3}$; $\frac{5}{2}$ 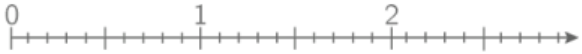
$\frac{1}{10}$; $\frac{6}{5}$; $\frac{3}{2}$; $\frac{20}{10}$; $\frac{26}{10}$ 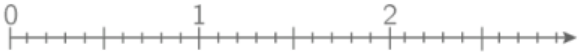	$\frac{3}{10}$; $\frac{4}{5}$; $\frac{3}{2}$; $\frac{18}{10}$; $\frac{14}{5}$ 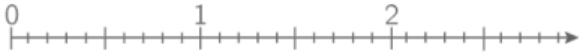

التمرين 3:

ضع الكسور التالية في مكانها المناسب على نصف المستقيم المدرّج:

$\frac{23}{8}$; $\frac{9}{8}$; $\frac{13}{8}$; $\frac{17}{8}$; $\frac{20}{8}$ 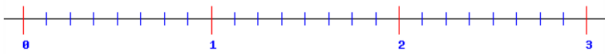	$\frac{7}{3}$; $\frac{2}{3}$; $\frac{7}{6}$; $\frac{24}{9}$; $\frac{5}{3}$ 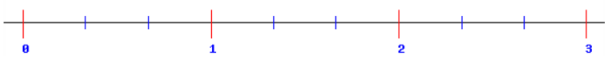
$\frac{11}{4}$; $\frac{10}{8}$; $\frac{9}{4}$; $\frac{3}{4}$; $\frac{16}{8}$ 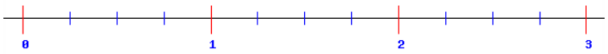	$\frac{7}{3}$; $\frac{15}{9}$; $\frac{6}{3}$; $\frac{16}{6}$; $\frac{2}{3}$ 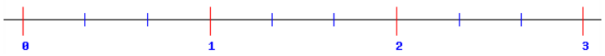

التمرين 4:

ضع كل نقطة من النقاط التالية في مكانها المناسب على نصف المستقيم المدرّج الخاص بها:

$A\left(\frac{5}{6}\right)$ 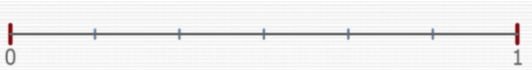	$B\left(\frac{1}{5}\right)$ 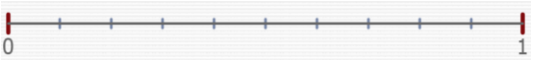
$C\left(\frac{9}{4}\right)$ 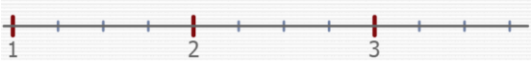	$D\left(\frac{6}{5}\right)$ 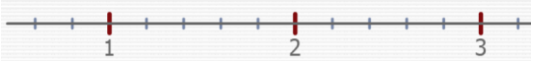
$E\left(\frac{25}{6}\right)$ 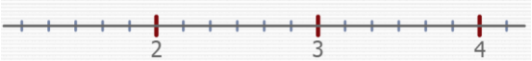	$F\left(\frac{10}{7}\right)$ 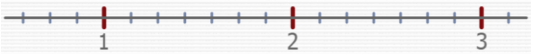
$G\left(\frac{5}{2}\right)$ 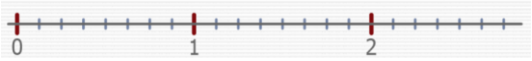	$H\left(\frac{1}{9}\right)$ 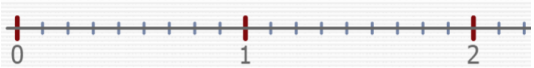
$I\left(\frac{16}{5}\right)$ 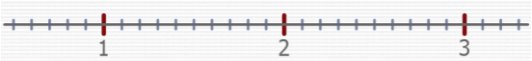	$J\left(\frac{17}{12}\right)$ 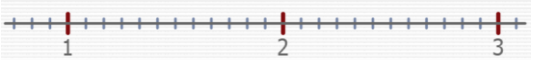

3.2. إيجاد فاصلة نقطة على نصف مستقيم مدرّج:

التمرين 1:

أذكر الكسر الذي يعبّر عن فاصلة كل نقطة من النقاط التالية:

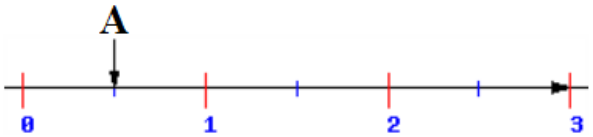	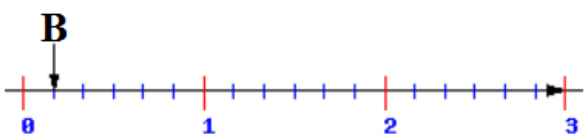
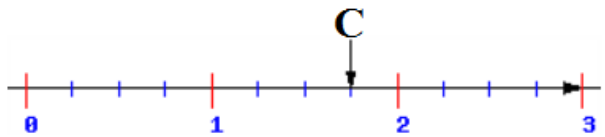	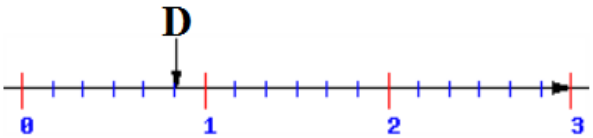
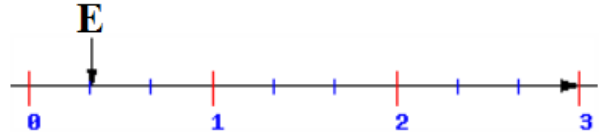	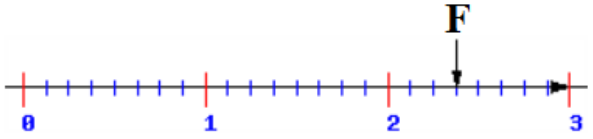
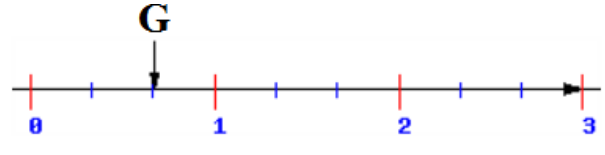	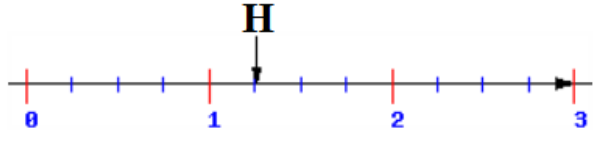

التمرين 2:

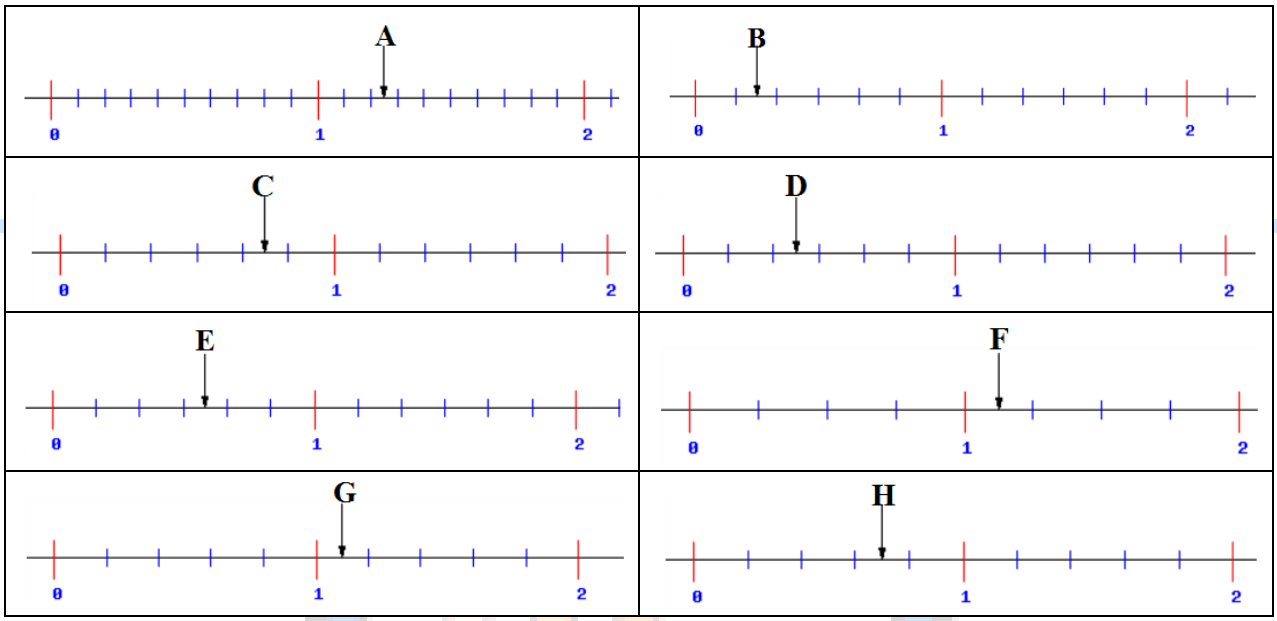

أذكر الكسر الذي يعبّر عن فاصلة كل نقطة من النقاط التالية:

التمرين 3:

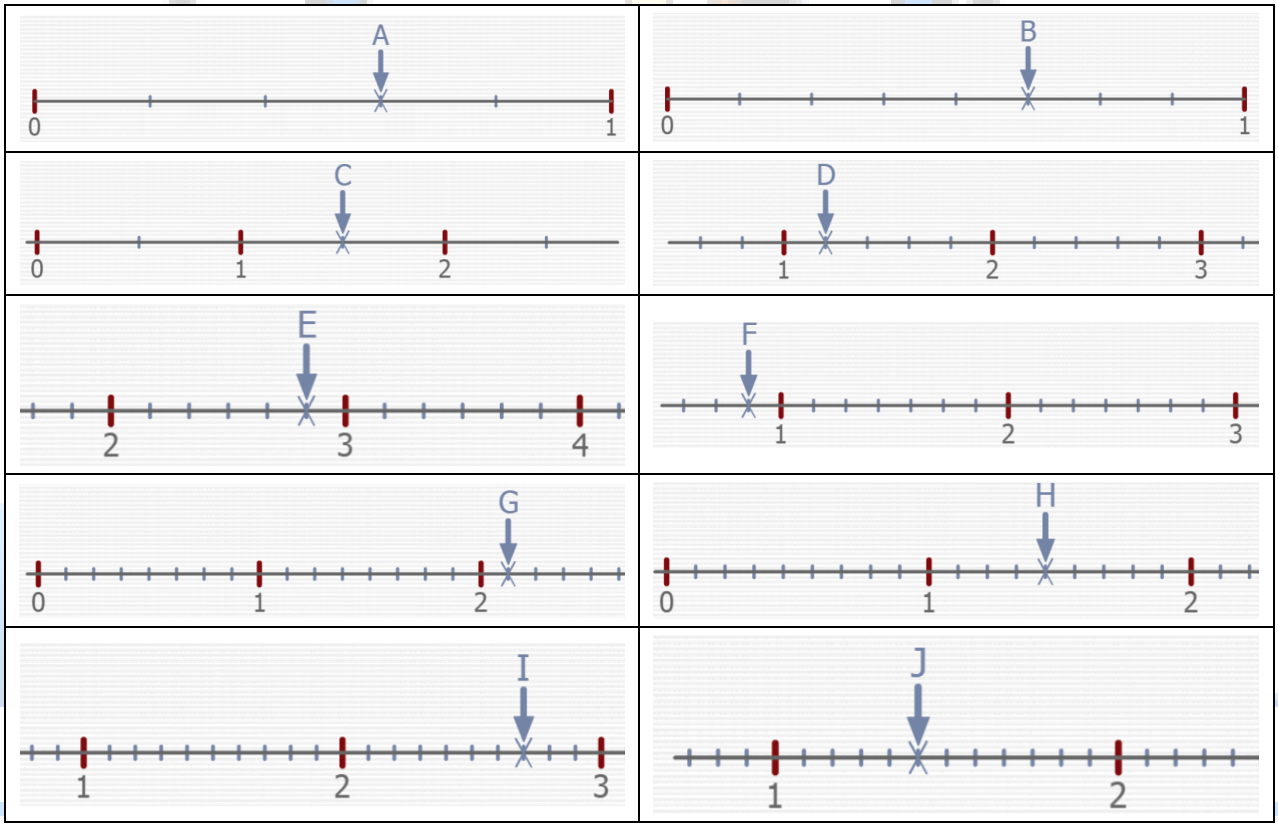

أذكر الكسر الذي يعبّر عن فاصلة كل نقطة من النقاط التالية: